EVALUATION DEBUT DE GS
Septembre 2010

Prénom-Nom :……..……...……..…..……

EPREUVES VISUO-MOTRICES		Aide	Vigilance
1 / Graphisme			
2 / Discrimination visuelle			
3 / Repérage spatial			

LANGAGE /CHAMP TEMPOREL			
4 / Application de consignes			
5 / Rythmes / Concepts			
6 / Chronologie d'un récit			

NUMERATION - LOGIQUE			
7 / Tableau double entrée			
8 / Constitution d'une quantité			
9 / Ordre de grandeur			
10/ Catégorisation			

Aide : 1 → 4 Vigilance : 5-6

SCORE	/ 100

1/a - Ecris ton prénom

……..……..……..……

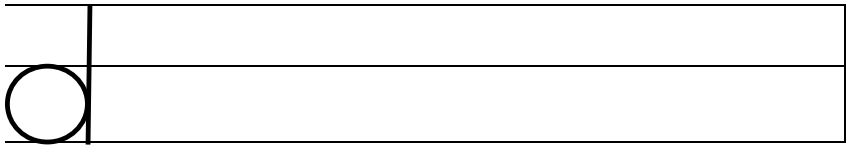

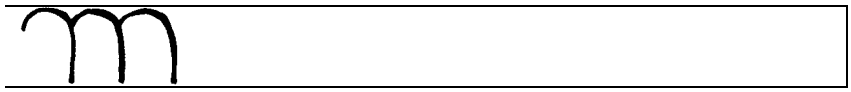

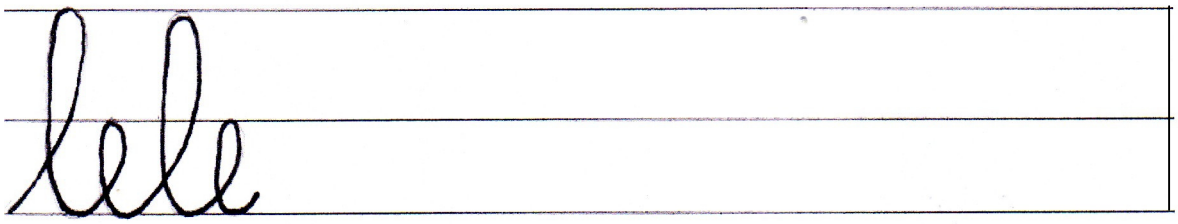

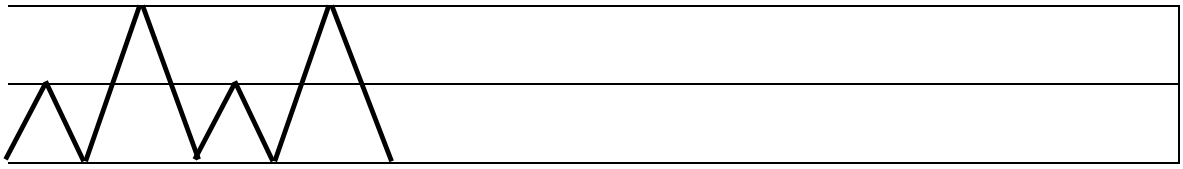

1/b - Reproduis le modèle jusqu'au bout de la ligne.

1/c - Ecris le même chiffre que le modèle.

1			
3			
5			

2			
4			
6			

Prénom : …….…… Date : ……

2 - <u>Sur chaque ligne entoure toutes les cases qui sont les mêmes que le modèle</u>.

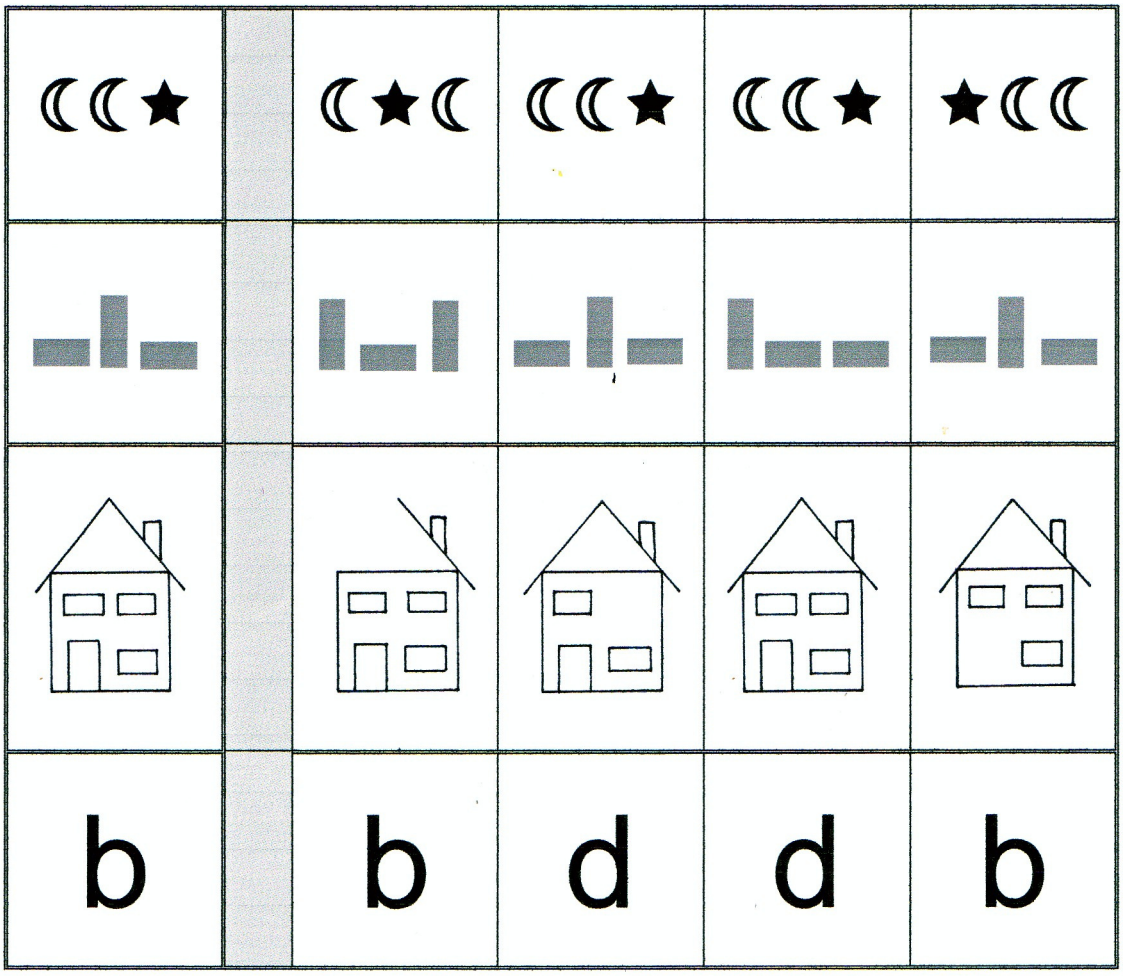

3/a - <u>Trace le chemin.</u>

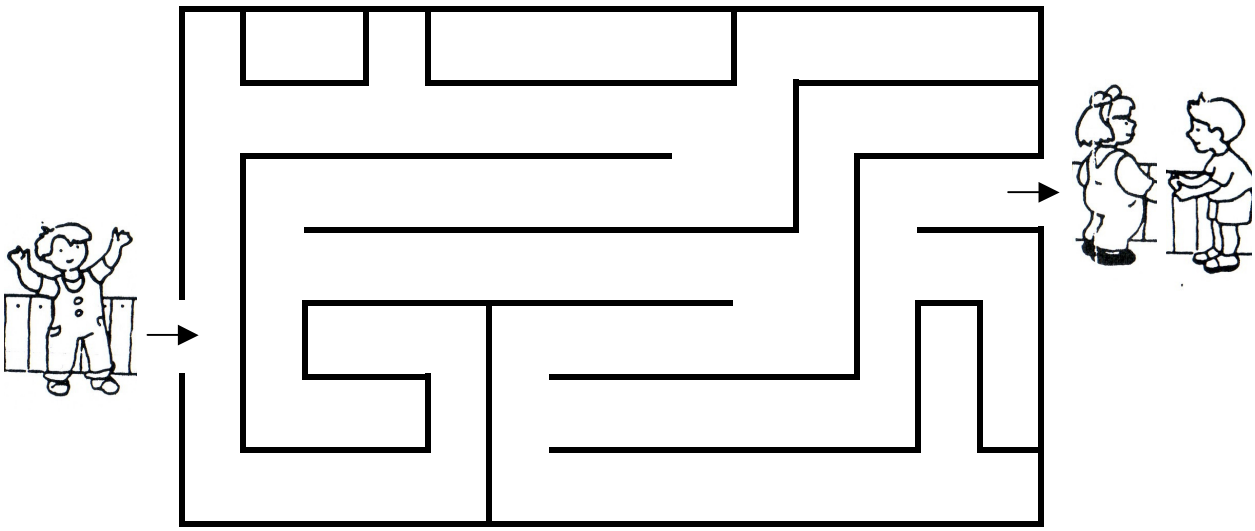

Prénom : …….…… Date : ……

3/b Entoure :

L'objet qui est **à côté** de la chaussure.

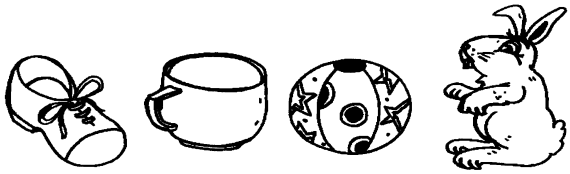

Le camion qui est **devant** une voiture.

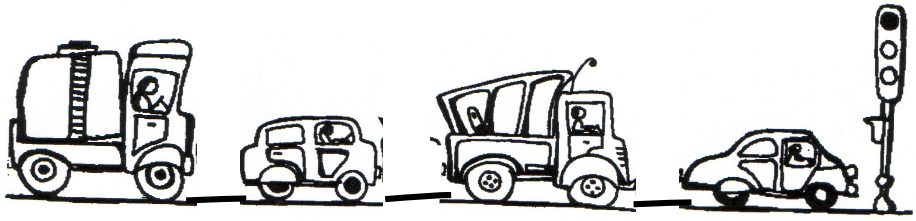

La chaussure qui est **au-dessous** d'une casquette.

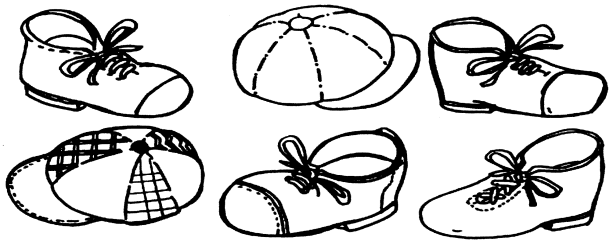

L'animal qui est **derrière** le lapin.

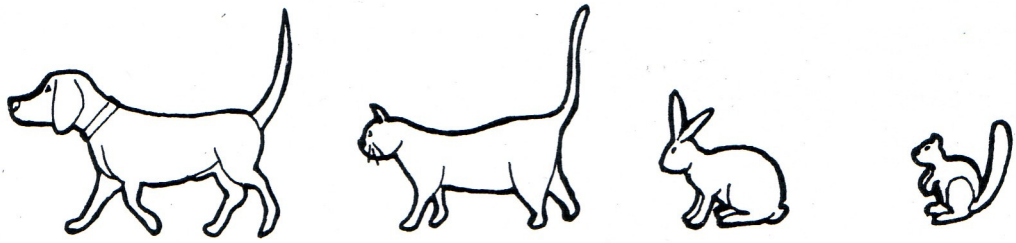

Le coeur qui se trouve **au milieu** du rectangle.

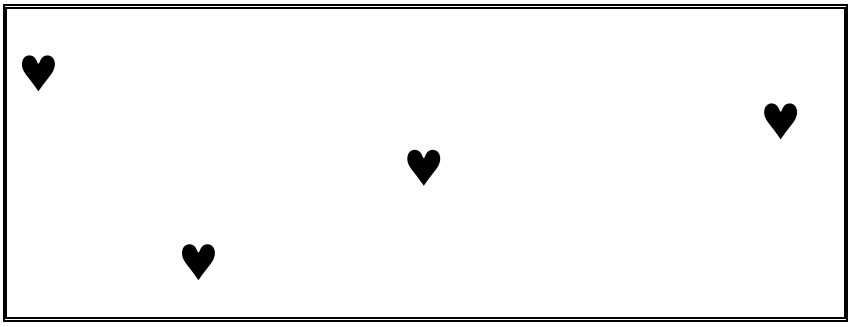

Prénom : …….…….…. Date : ……

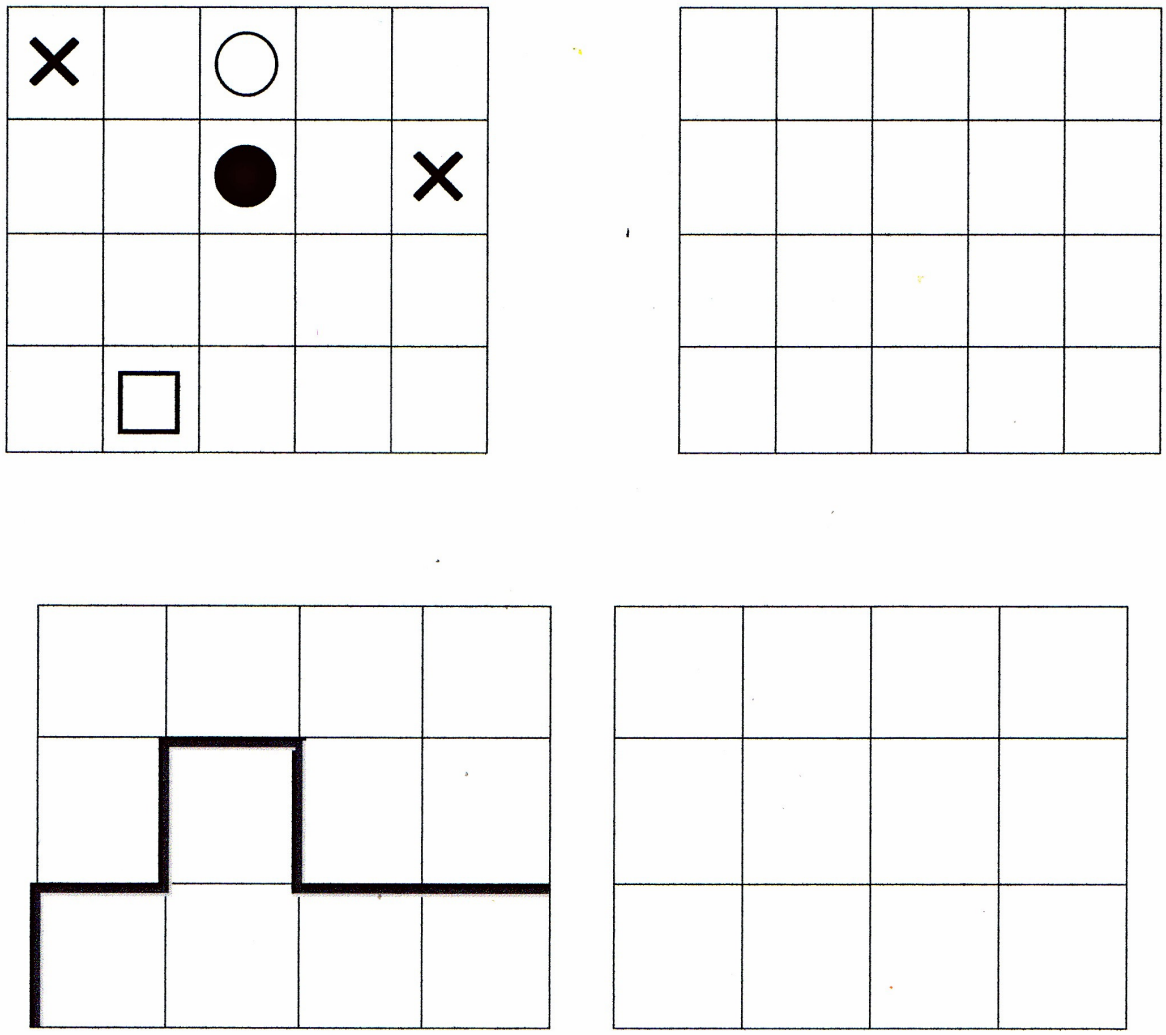

3/c - <u>Reproduis le modèle sur le quadrillage de droite.</u>

Prénom : …….…….…. Date : ……

4 –

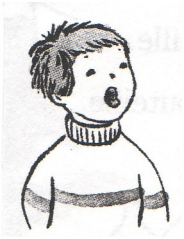

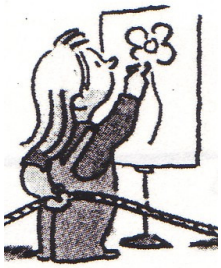

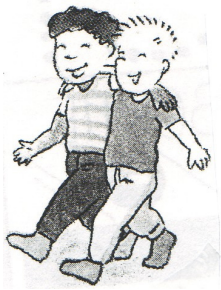

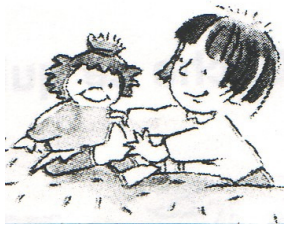

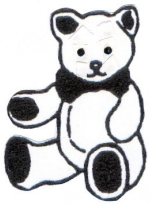

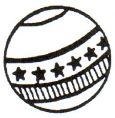

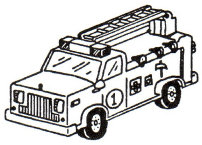

Applique les consignes.

5/a - Reproduis le même rythme jusqu'au bout de la ligne.

□+□+

……

○○|○○|

……

5/b Entoure :

Le fruit qui est **au début** de la ligne

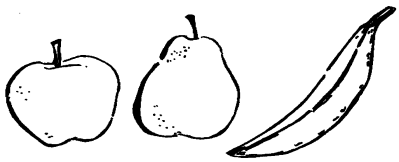

Le gâteau tel qu'il est **avant qu'**on le mange

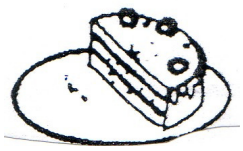
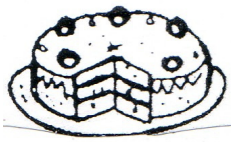
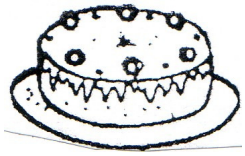

Prénom : …….…… Date : ……

5/b (suite) Entoure :

Le chat qui est **en train de** monter sur le banc.

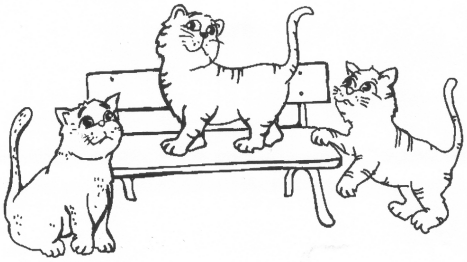

Le garçon qui **a fini de** monter l'escalier.

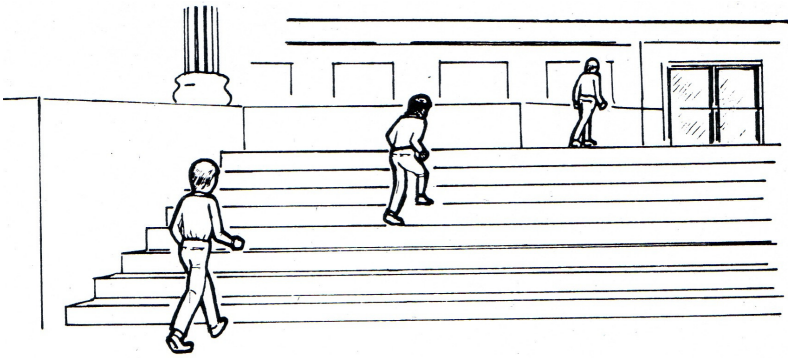

L'image qui doit être placée **entre** le début et la fin.

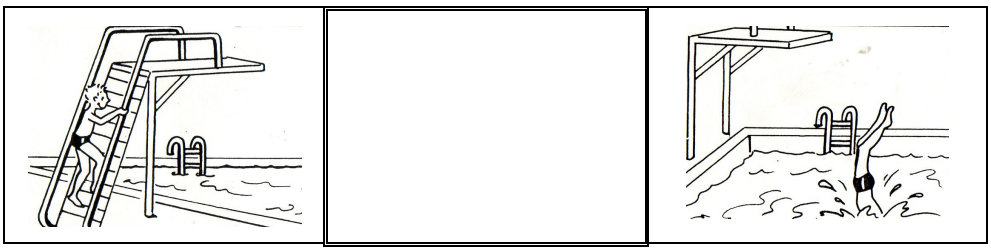

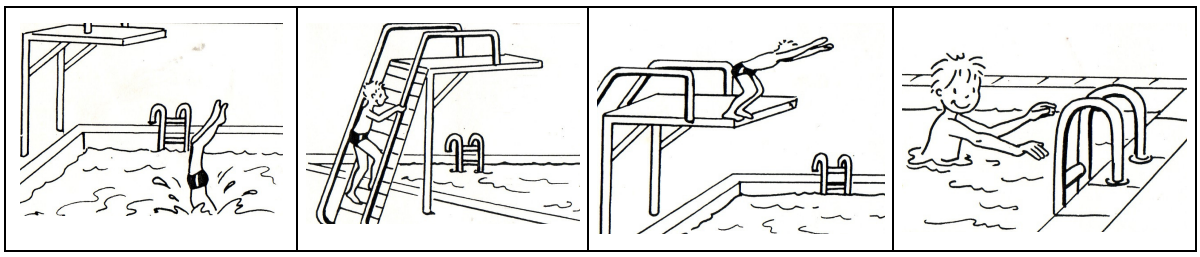

Prénom : …….……. Date : ……

6/a - Retire l'image qui ne fait pas partie du récit. Intrus ☐

6/b –Mets les images dans l'ordre ; ensuite la maîtresse les agrafera ou te demandera de les coller sur une bande.

Prénom : …….…… Date : ……

7/a Complète le tableau.

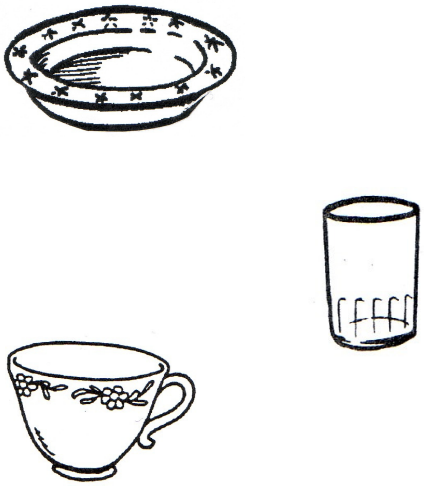

7/b Colorie ces 4 objets selon les indications du tableau.

		X
	X	
		X

Prénom : …….…… Date : ……

8/a - Ecris le nombre d'éléments de chaque ensemble**.**

1 - 2 - 3 - 4 - 5 - 6

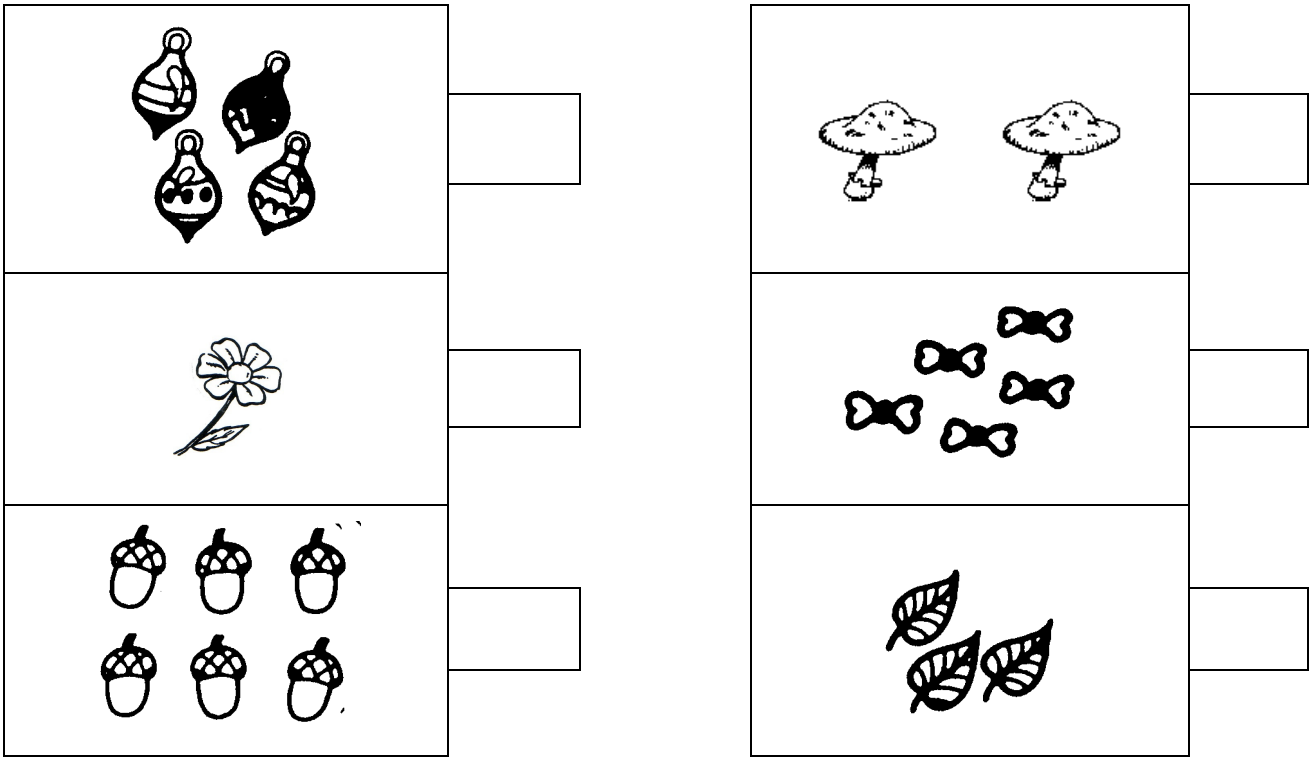

8/b - Dessine le nombre de billes qui correspond au nombre indiqué.

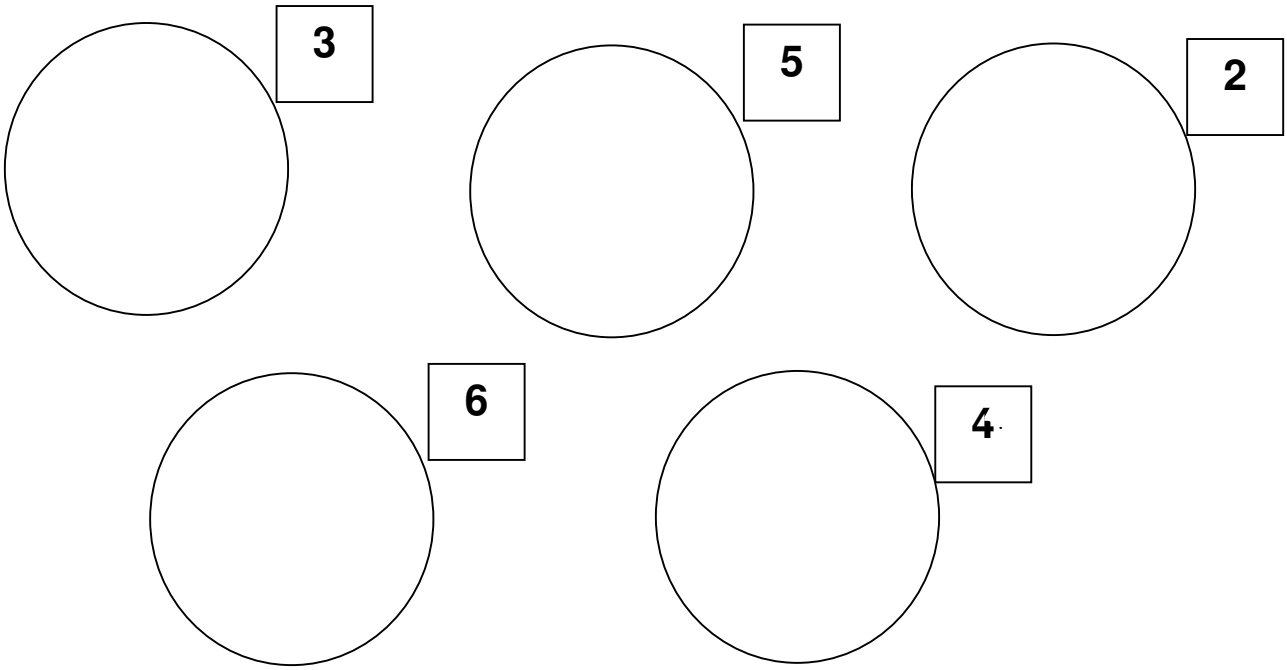

Prénom : …….……. Date : ……

9 - Range les barres de la plus petite jusqu'à la plus grande.

…… …… …… ……..

Prénom : …….……. Date : ……

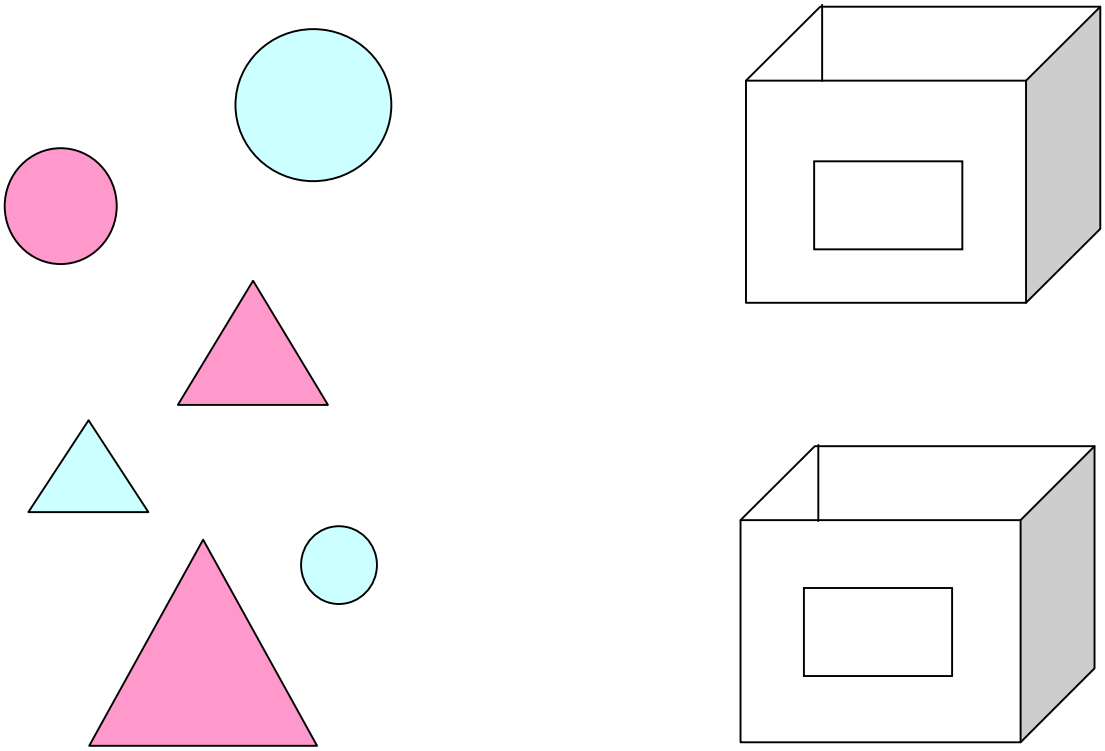

10/a - Trie ces figures **selon la couleur** puis colorie l'étiquette de chaque boite**.**

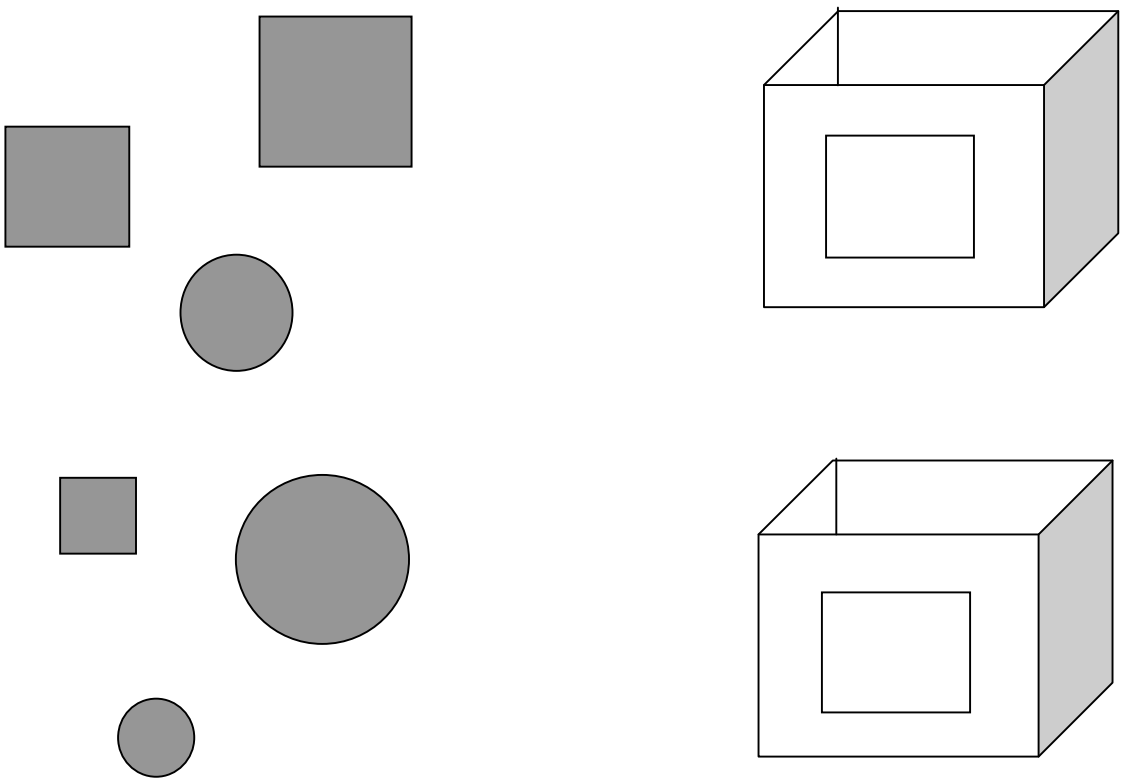

Trie ces figures **selon la forme** puis dessine la forme sur l'étiquette de chaque boite**.**

Prénom : …….…… Date : ……

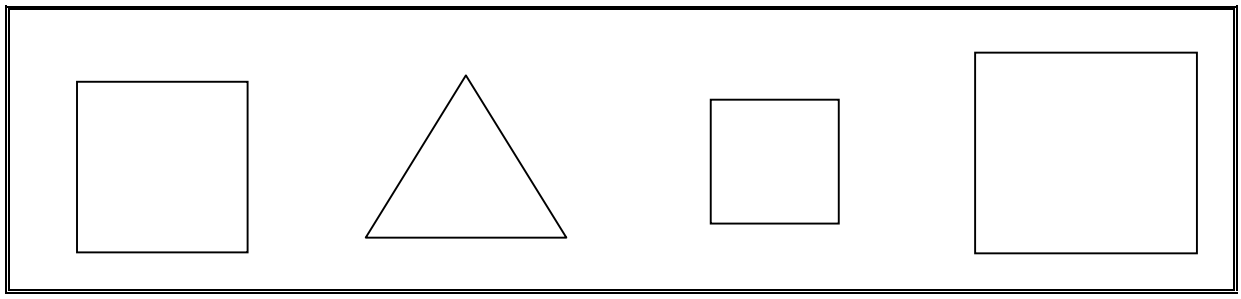

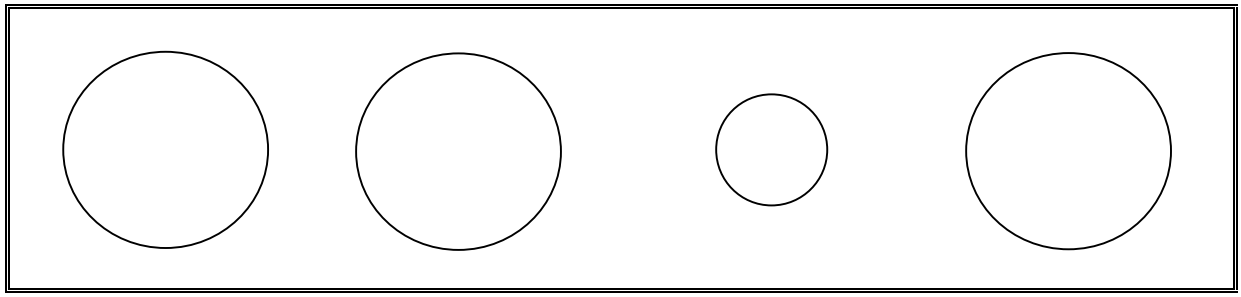

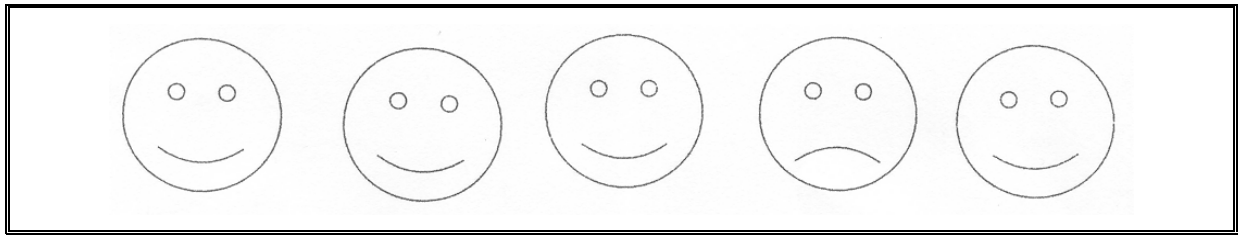

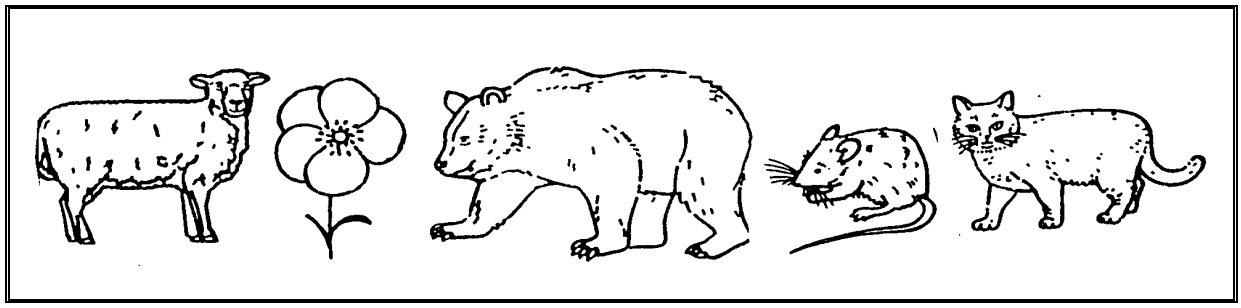

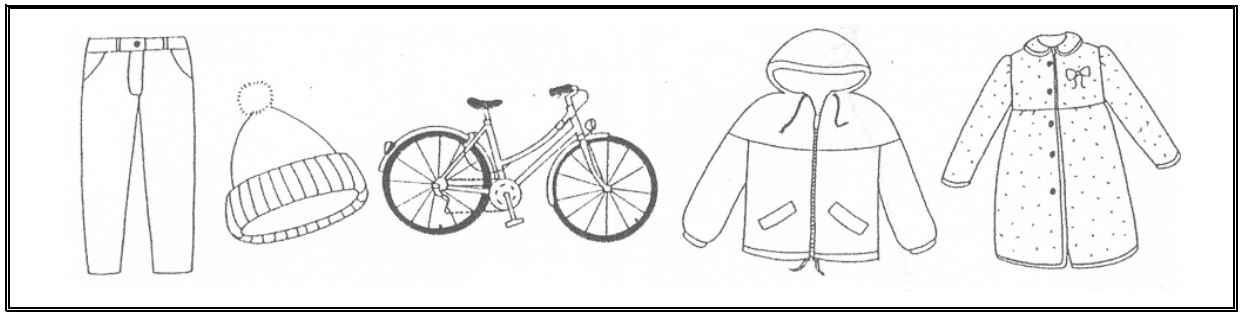

10/b - Barre l'élément qui n'appartient pas à la même catégorie que les autres.

Cases supplémentaires

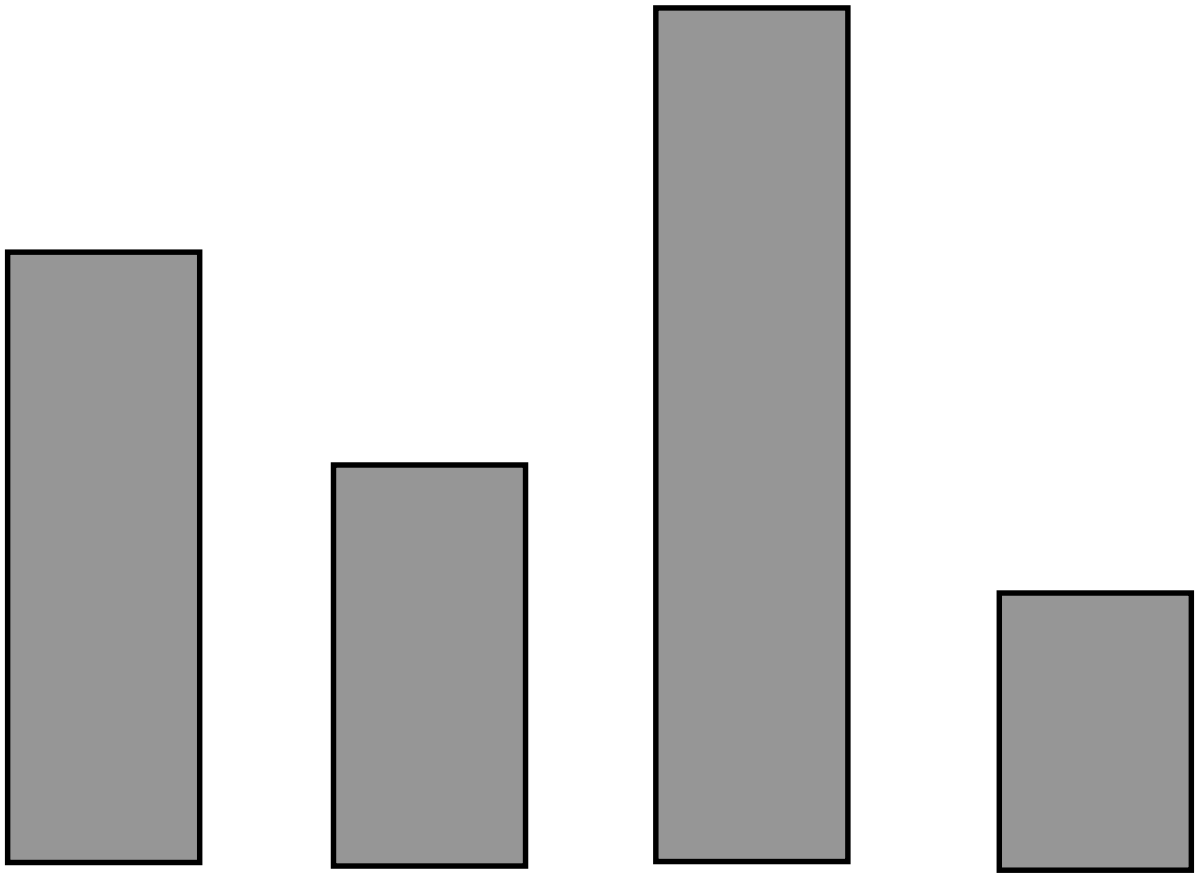

Pour l' item 6

Bandes pour l'item 9

Images pour l'item 6

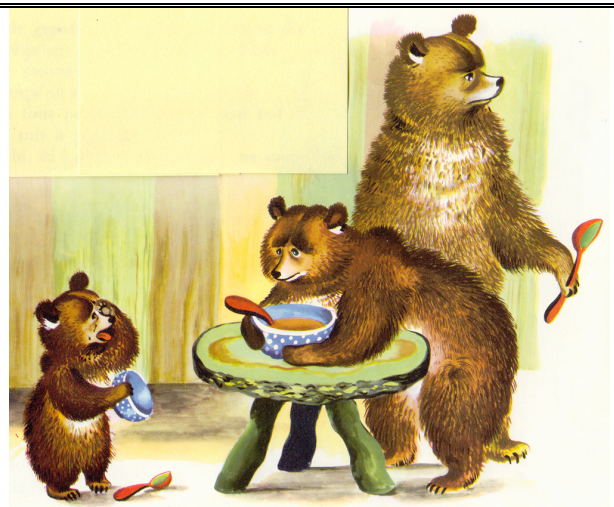

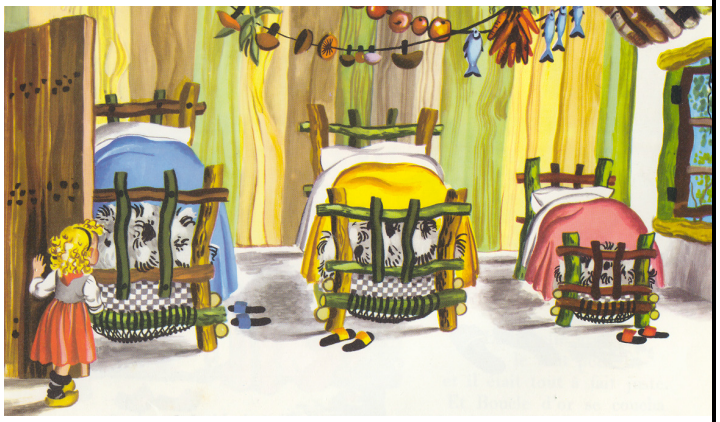

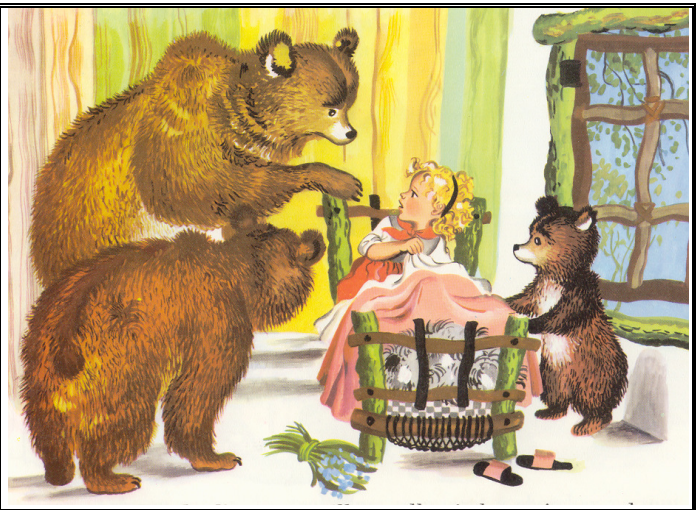

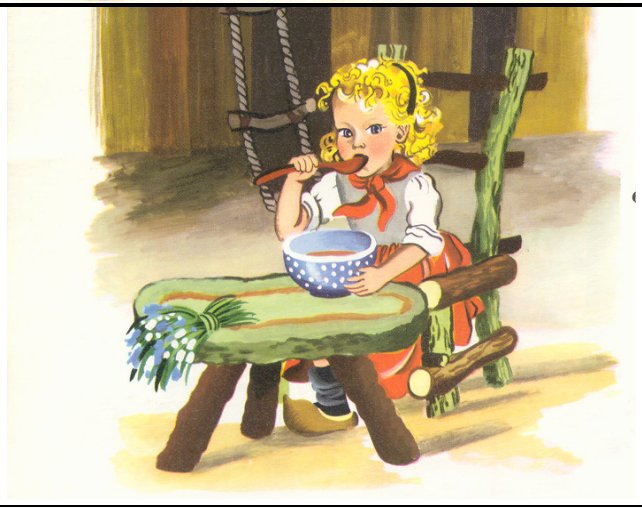

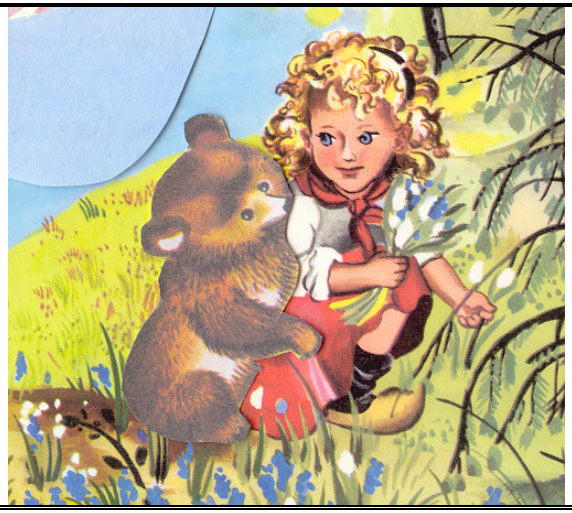

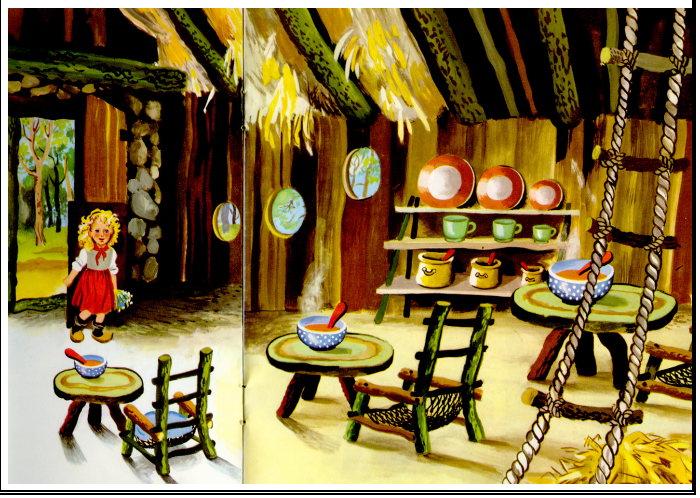

Imprimer en NUANCES DE GRIS puis découper (ou photocopier en noir et blanc l'original couleurs)

EXERCICES SUPPLEMENTAIRES (1)

1/c - Ecris le même chiffre que le modèle.

7

8

9

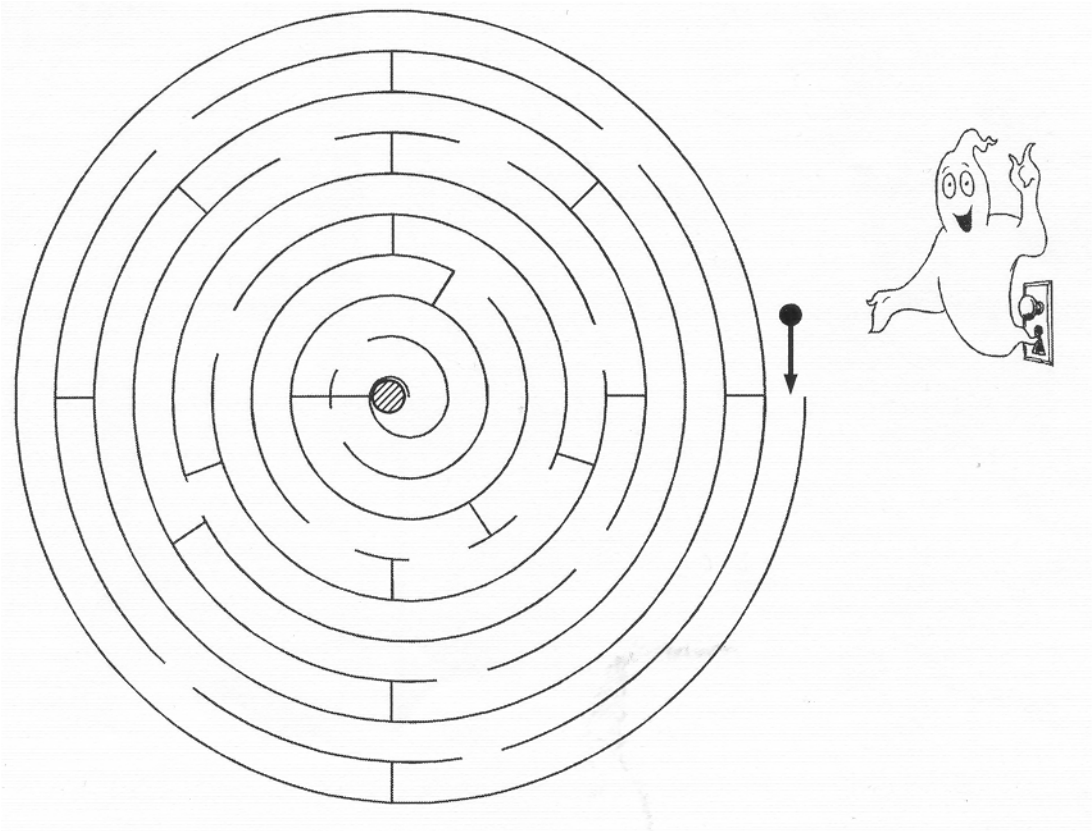

3/a – Trace le chemin.

EXERCICES SUPPLEMENTAIRES (2)

Prénom : …….Date : ……

3/c

	1	2	3	4	5	6	7
A							
B							
C							
D							
E							
F							
G							

	1	2	3	4	5	6	7
a							
b							
c							
d							
e							
f							
g							

7

EXERCICES SUPPLEMENTAIRES (3)

Prénom : …….…… Date : ……

8/a Entoure le nombre d'éléments de chaque ensemble**.**

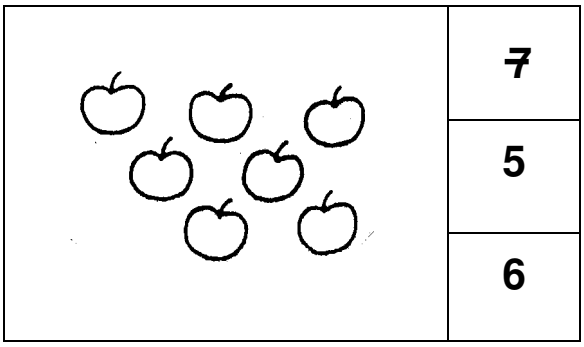

~~7~~
5
6

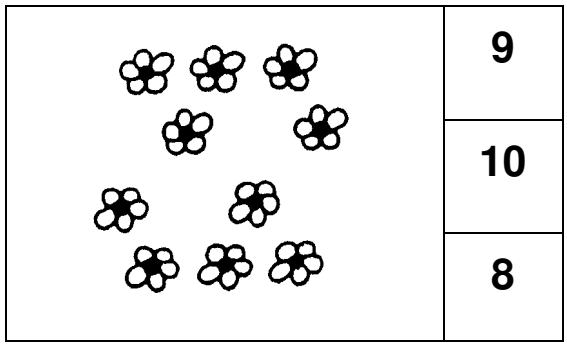

9
10
8

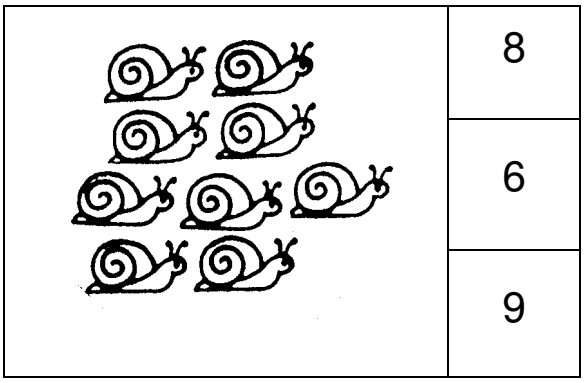

8
6
9

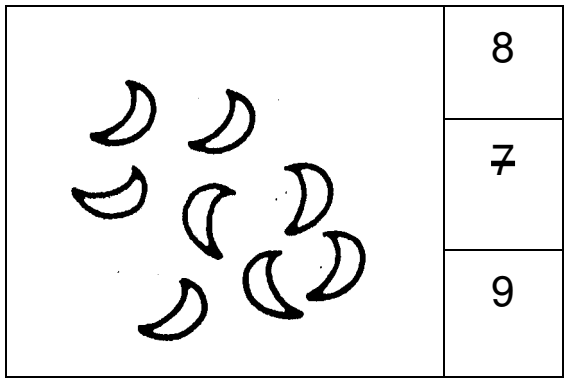

8
~~7~~
9

8/b Dessine le nombre de billes qui correspond au nombre indiqué.

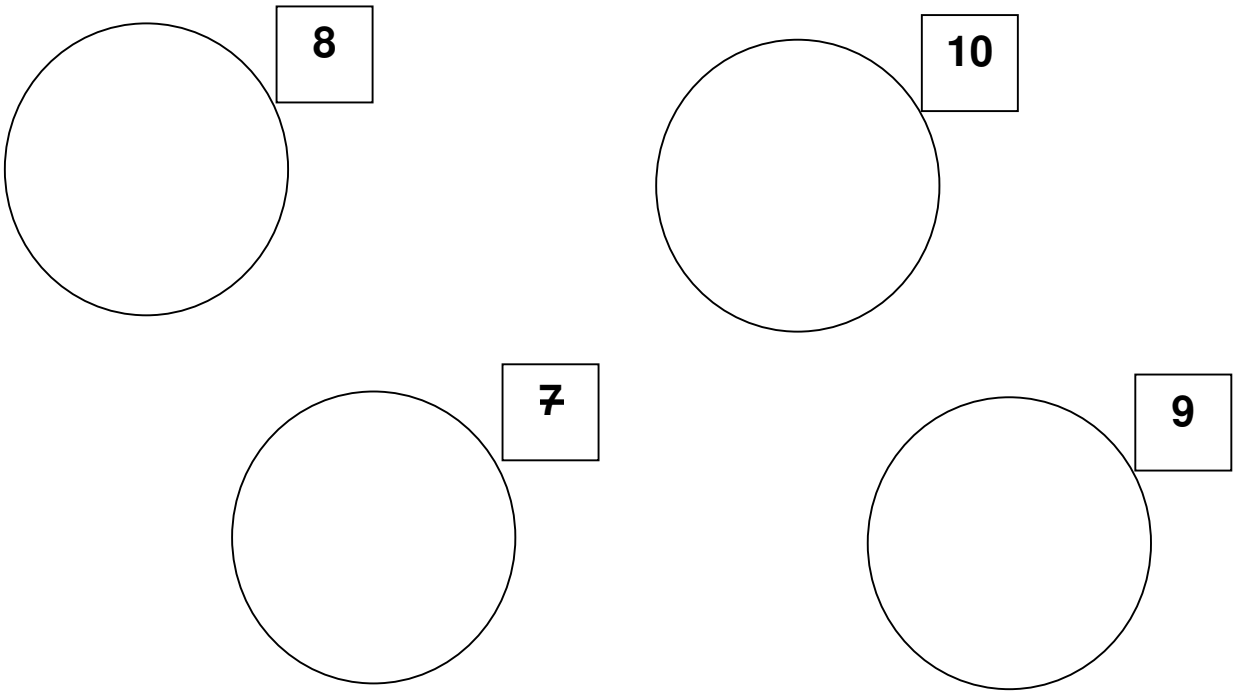