Fiche

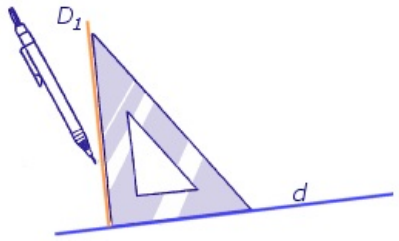

Un **angle droit** est un angle formé par deux droites **perpendiculaires.**
Pour le tracer, on utilise une équerre.

Exercices

Exercice 1

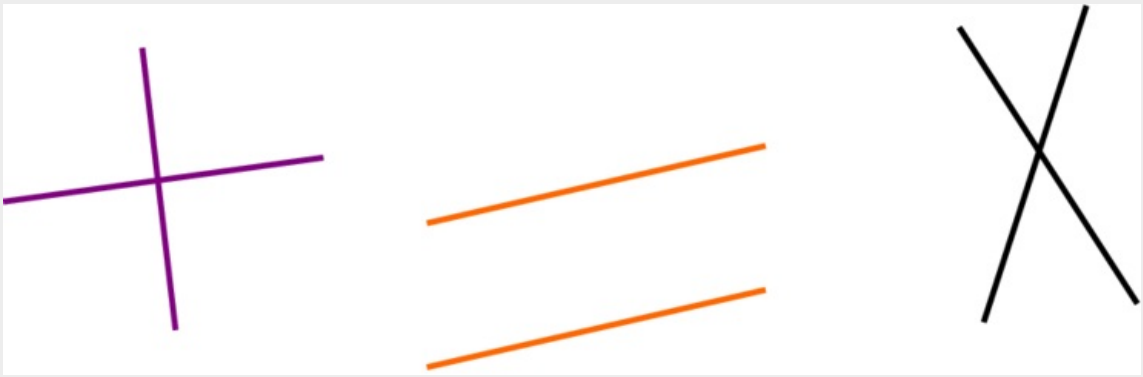

Quelles sont les droites perpendiculaires ?

Cochez la (ou les) bonne(s) réponse(s).

- [ ] Les droites violettes
- [ ] Les droites jaunes
- [ ] Les droites noires

Exercice 2

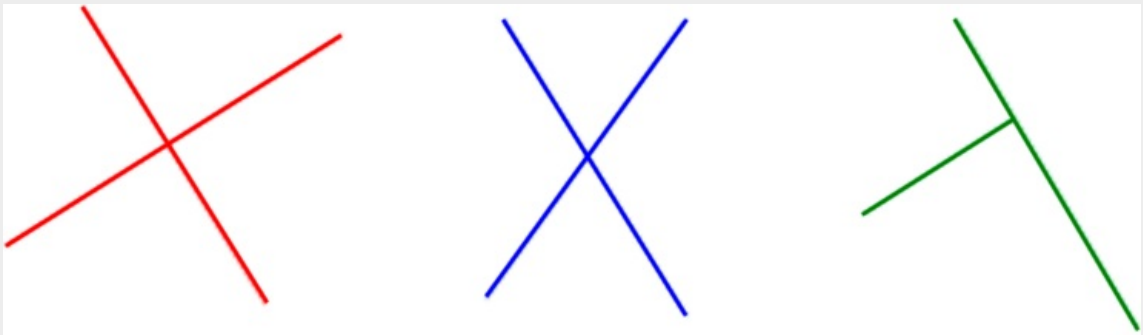

Quelles sont la ou les phrases exactes ?

Cochez la (ou les) bonne(s) réponse(s).

- [ ] Les droites rouges délimitent des angles droits.
- [ ] Les droites bleues délimitent des angles droits.
- [ ] Les droites vertes délimitent des angles droits.

Exercice 3

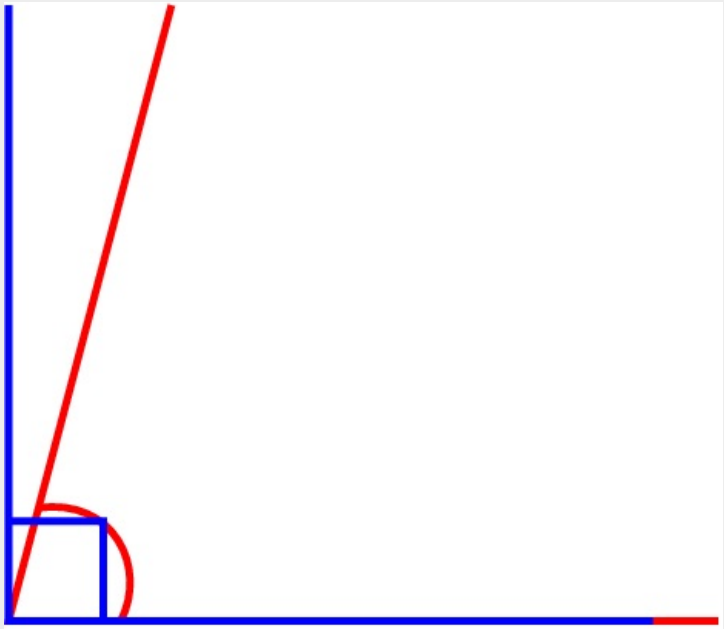

De quelle couleur est l'angle droit ?

Cochez la bonne réponse.

- ◯ orange
- ◯ bleu

Exercice 4

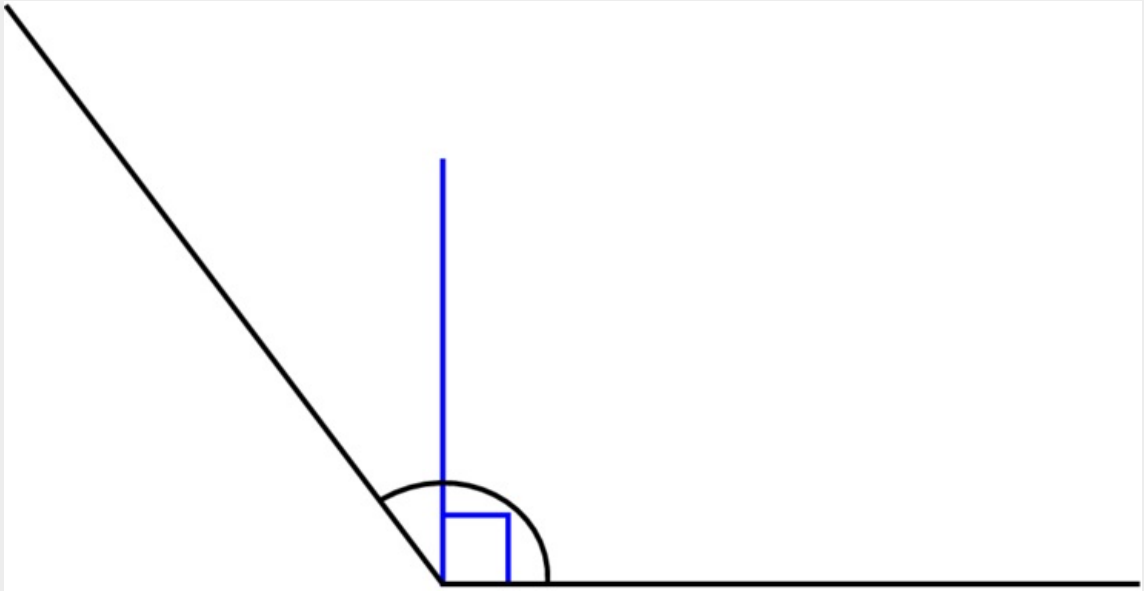

Quelle est la couleur de l'angle droit ?

Cochez la bonne réponse.

- ◯ bleu
- ◯ noir

Exercice 5

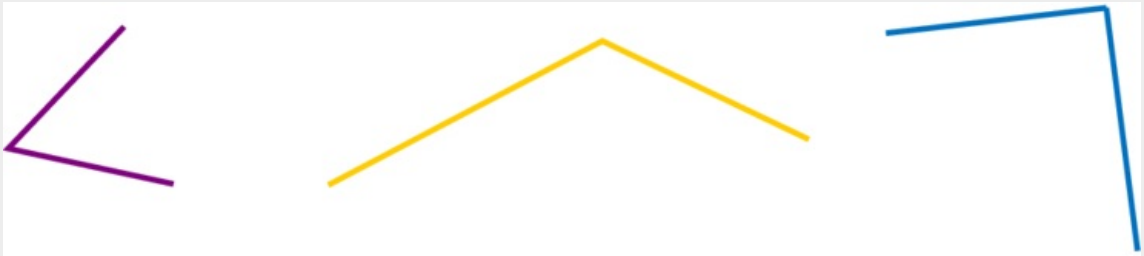

Quelle est la couleur de l'angle droit ?

Cochez la bonne réponse.

- ◯ violet
- ◯ orange
- ◯ bleu

Exercice 6

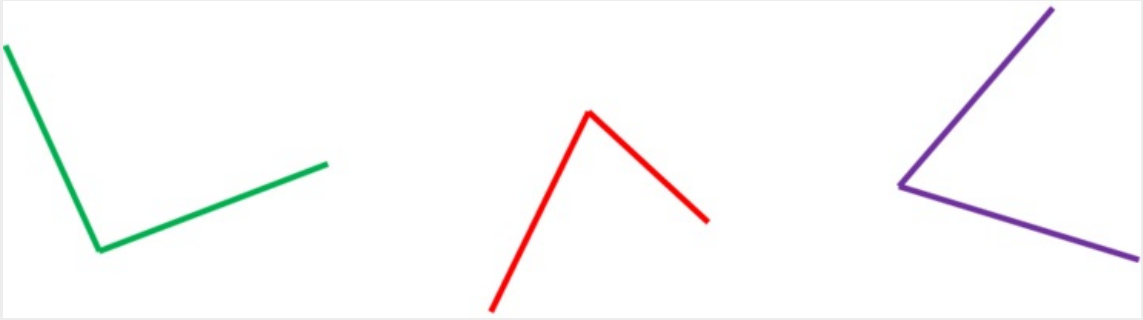

Quelle est la couleur de l'angle droit ?

Cochez la bonne réponse.

- ◯ vert
- ◯ rouge
- ◯ violet

Exercice 7

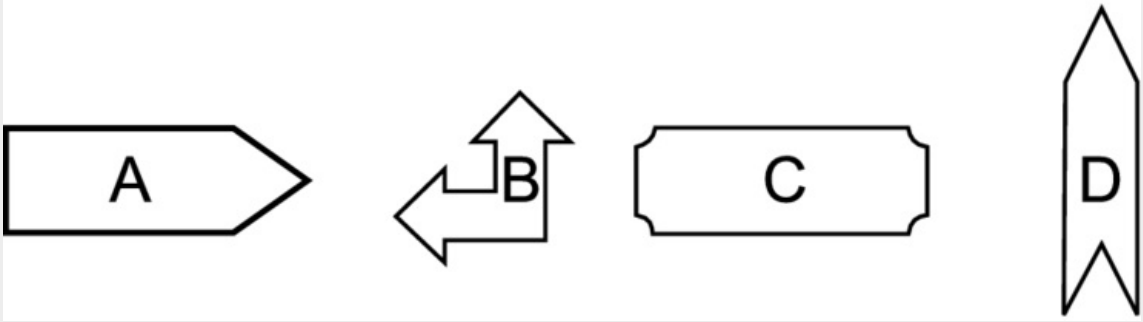

Quels dessins ont plusieurs angles droits ?

Cochez la (ou les) bonne(s) réponse(s).

- ☐ A
- ☐ B
- ☐ C
- ☐ D

Exercice 8

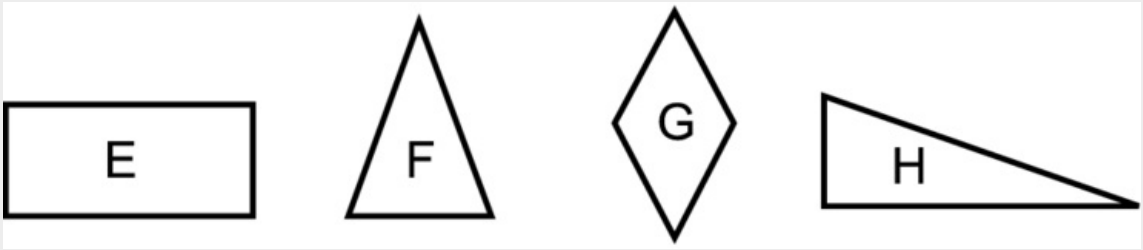

Quelles figures ont un ou plusieurs angles droits ?

Cochez la (ou les) bonne(s) réponse(s).

- ☐ E
- ☐ F
- ☐ G
- ☐ H

Exercice 9

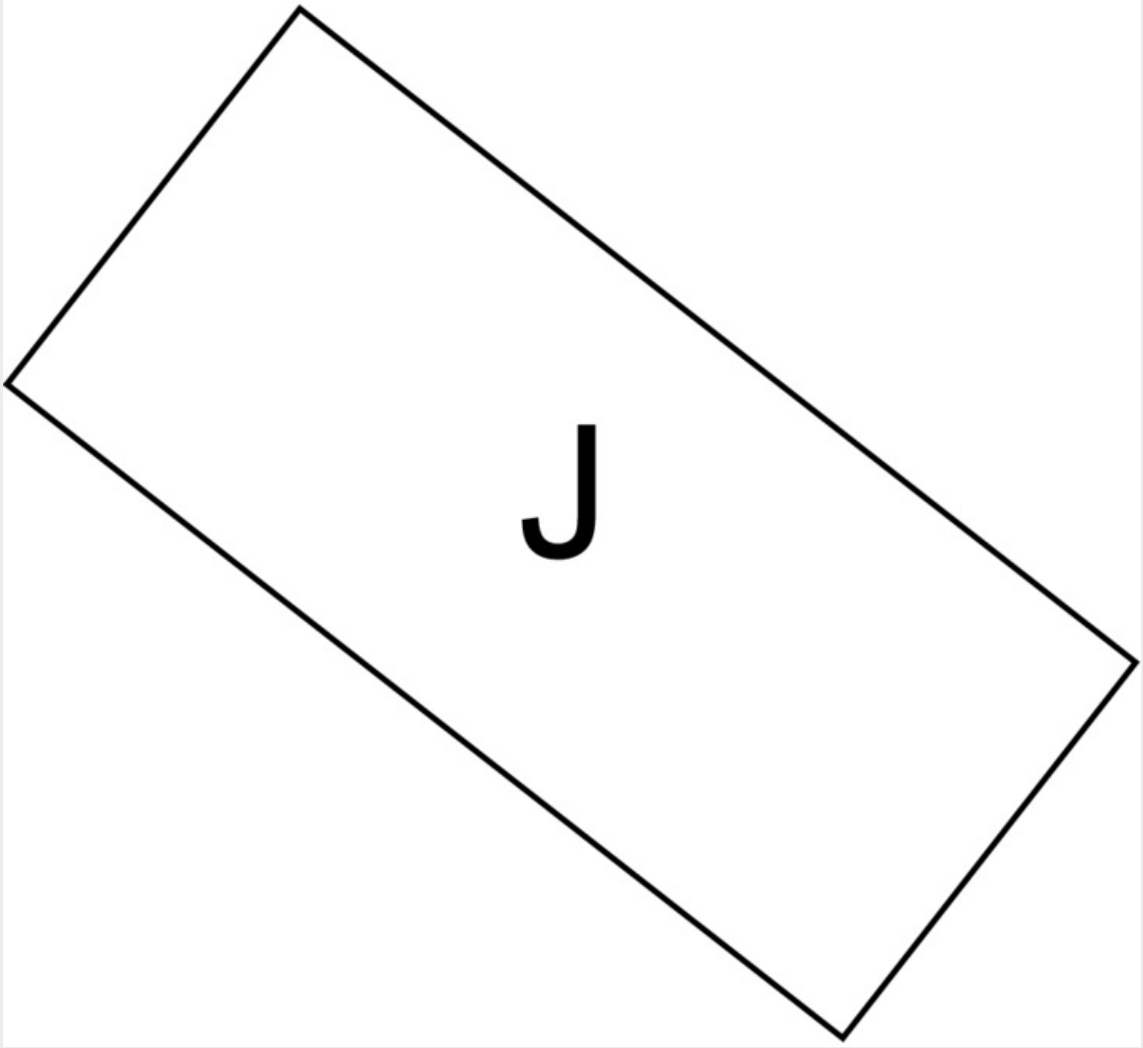

Combien d'angles droits ont ces figures ?

Cochez la bonne réponse.

- ○ J a 1 angle droit
- ○ J a 2 angles droits
- ○ J a 4 angles droits

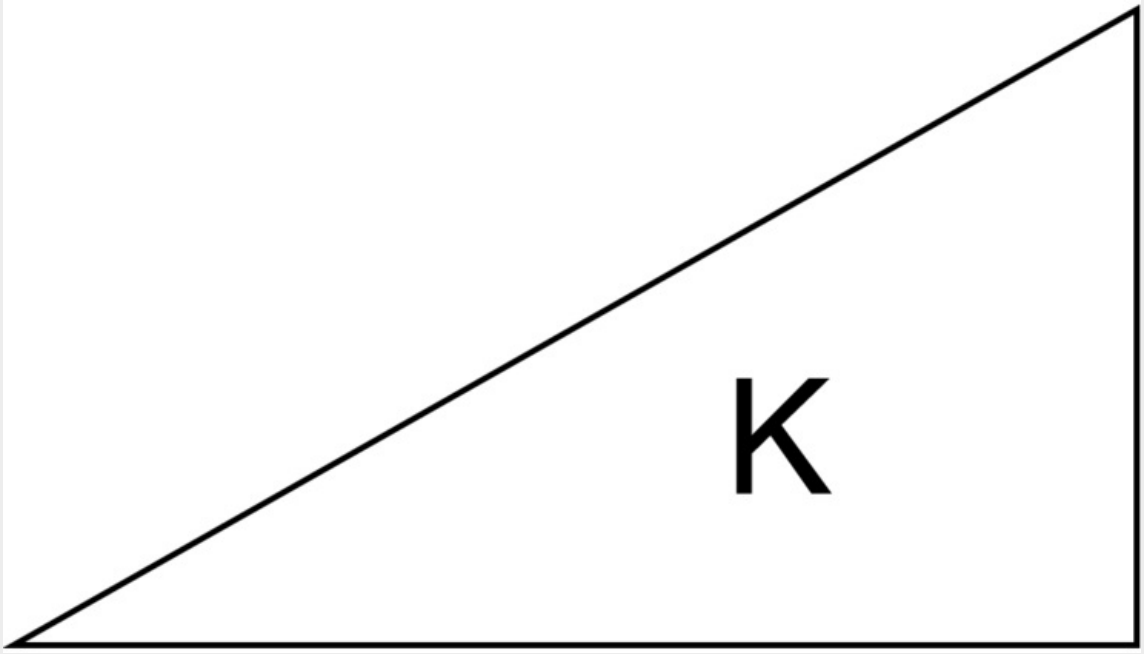

Cochez la bonne réponse.

○ K a 1 angle droit

○ K a 2 angles droits

○ K a 3 angles droits

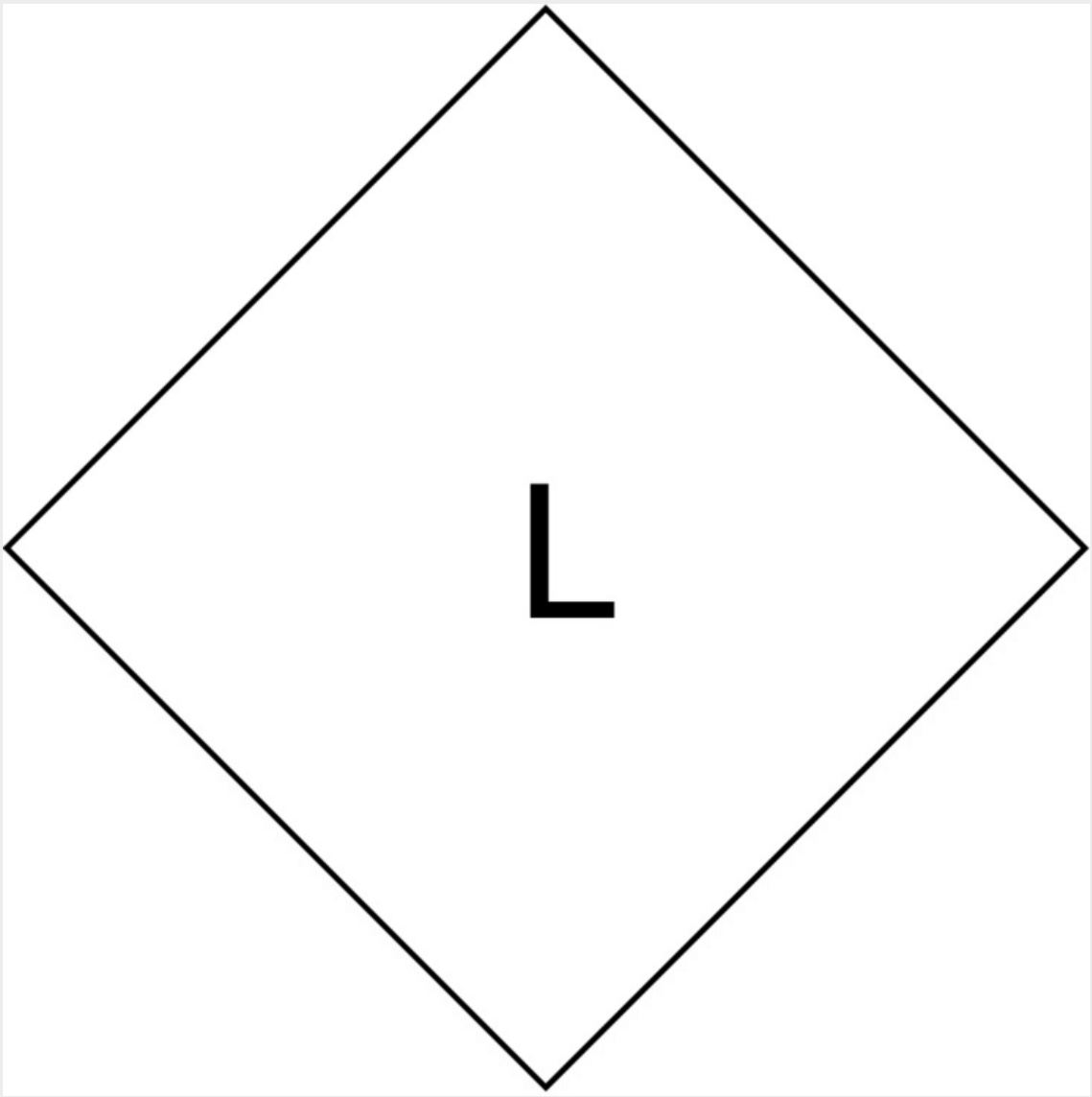

Cochez la bonne réponse.

○ L a 1 angle droit

○ L a 2 angles droits

○ L a 4 angles droits

© 2000-2020, rue des écoles