Fiche

Repère les écritures du nombre 83 (étiquettes violettes), puis celles du nombre 93 (étiquettes orange), enfin celles du nombre 96 (étiquettes vertes).

90 + 3	9 dizaines et 6 unités
quatre-vingt-seize	93
80 + 13	quatre-vingt-trois
9 dizaines et 3 unités	90 + 6
83	quatre-vingt-treize
96	80 + 3

Exercices

Exercice 1

Écris chacun des nombres en chiffres puis indique le nombre de dizaines et d'unités.

Écrivez les réponses dans les zones colorées.

soixante-six		dizaines et unités
quarante-six		dizaines et unités
soixante-seize		dizaines et unités

Exercice 2

Écris chacun des nombres en lettres puis en chiffres.

Écrivez les réponses dans les zones colorées.

4 dizaines et 2 unités		
8 dizaines et 2 unités		
9 dizaines et 2 unités		

Exercice 3

Écris chacun des nombres en lettres puis indique le nombre de dizaines et d'unités.

Écrivez les réponses dans les zones colorées.

99		dizaines et unités
79		dizaines et unités
97		dizaines et unités

Exercice 4

Écris chacun des nombres en lettres puis en chiffres.

Écrivez les réponses dans les zones colorées.

5 dizaines et 7 unités		
7 dizaines et 5 unités		
8 dizaines et 2 unités		

Exercice 5

Écris chacun des nombres en chiffres puis indique le nombre de dizaines et d'unités.

Écrivez les réponses dans les zones colorées.

soixante-six			dizaines et		unités
trente-quatre			dizaines et		unités
quarante-neuf			dizaines et		unités

Exercice 6

Écris chacun des nombres en lettres puis en chiffres.

Écrivez les réponses dans les zones colorées.

9 dizaines et 3 unités		
7 dizaines et 6 unités		
8 dizaines et 9 unités		

Exercice 7

Écris chacun des nombres en chiffres puis indique le nombre de dizaines et d'unités.

Écrivez les réponses dans les zones colorées.

quatre-vingt-dix-huit			dizaines et		unités
cinquante-quatre			dizaines et		unités
trente-huit			dizaines et		unités

Exercice 8

Écris chacun des nombres en lettres puis indique le nombre de dizaines et d'unités.

Écrivez les réponses dans les zones colorées.

99		dizaines et unités
98		dizaines et unités
46		dizaines et unités

Exercice 9

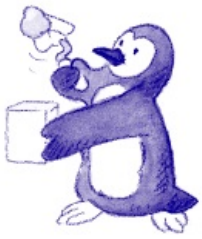

Écris les nombres qui précèdent et les nombres qui suivent.

Écrivez les réponses dans les zones colorées.

80

89

Exercice 10

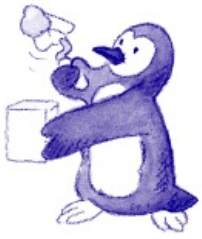

Écris les nombres qui précèdent et les nombres qui suivent.

Écrivez les réponses dans les zones colorées.

72

93

Exercice 11

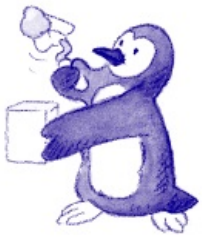

Écris les nombres qui précèdent et les nombres qui suivent.

Écrivez les réponses dans les zones colorées.

66

99

Exercice 12

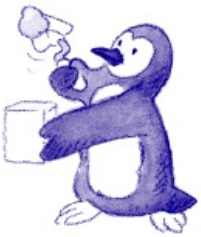

Continue les séries en comptant de 2 en 2.

Écrivez les réponses dans les zones colorées.

32 – 34 – – – 40 – – – – 48 – – – – – 58

Exercice 13

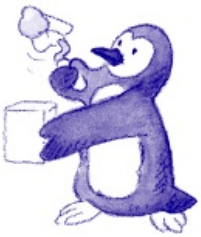

Continue les séries en comptant de 2 en 2.

Écrivez les réponses dans les zones colorées.

61 – 63 – – 67 – – – – 75 – – – – – – – 89

Exercice 14

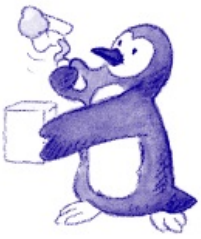

Continue les séries en comptant de 2 en 2.

Écrivez les réponses dans les zones colorées.

98 – 96 – ____ – 92 – ____ – ____ – 86 – ____ – ____ – ____ – ____ – 76

Exercice 15

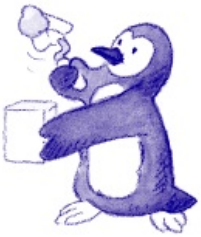

Continue les séries en comptant de 10 en 10.

Écrivez les réponses dans les zones colorées.

15 – 25 – ____ – ____ – 55 – ____ – ____ – ____ – 95

© 2000-2020, rue des écoles